





なんじなんぷん

ただしいとけいを こたえましょう 2 (1)

ねん

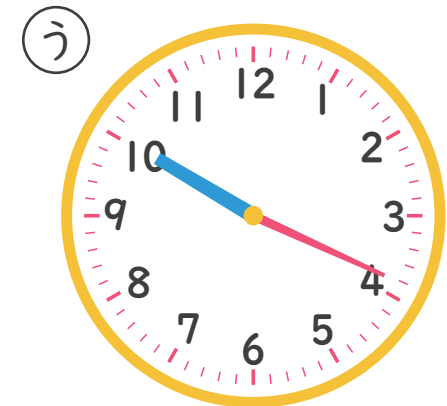
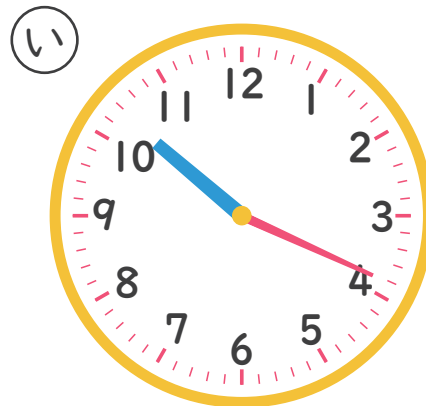
くみ なまえ

1 8じ32ふんの とけいは どれですか。



こたえ

2 10じ19ふんの とけいは どれですか。



こたえ
